1

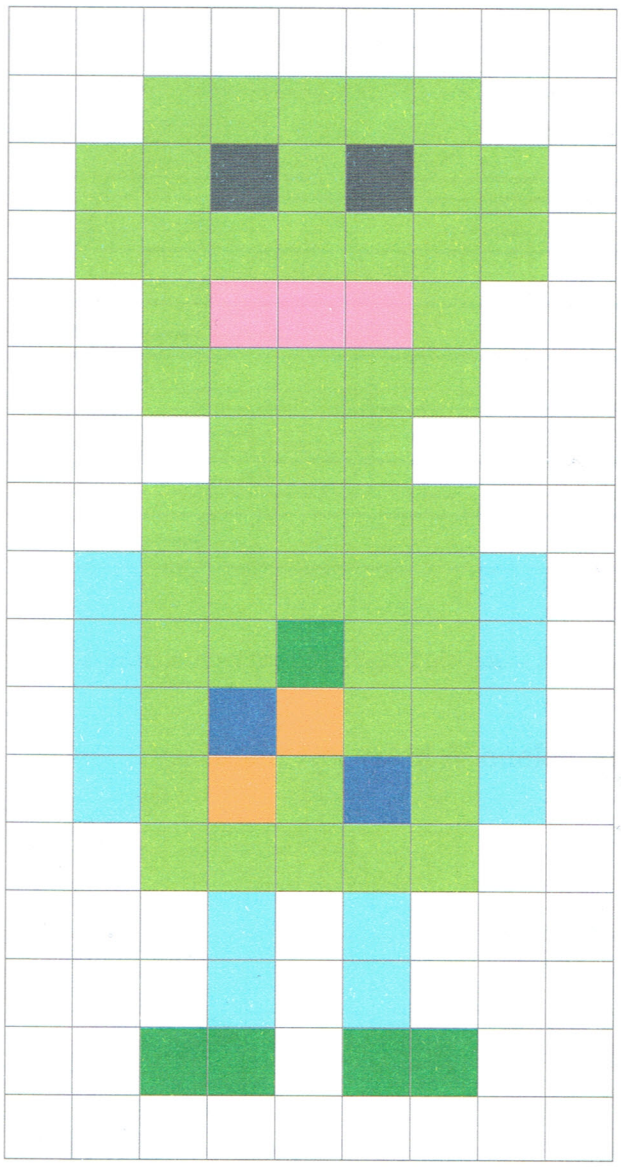

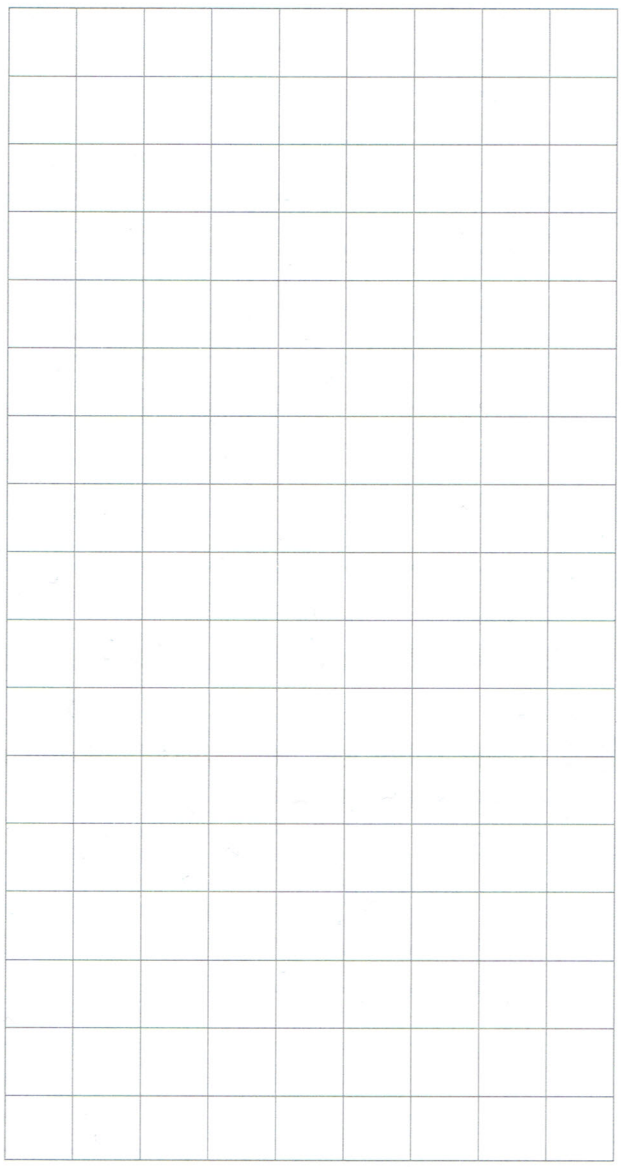

Narysuj obok takiego samego robota. Wymyśl dla niego imię.

2

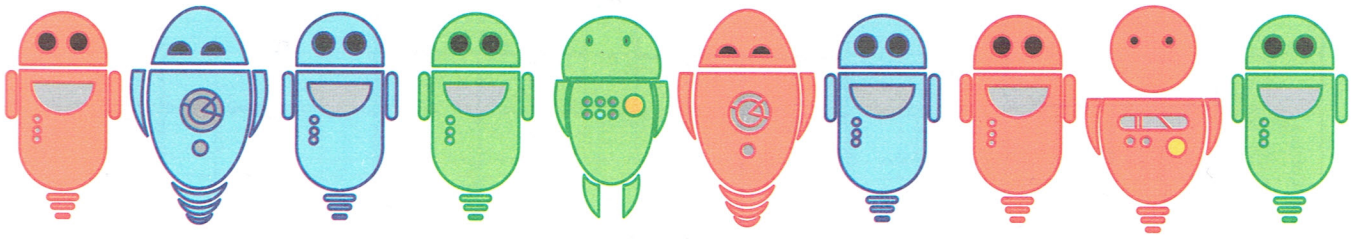

Odszukaj 3 pary takich samych robotów. Zaznacz je x .

Wskaż różnice między 2. a 6. robotem. Wymień ich cechy wspólne.